Materiał ćwiczeniowy zawiera informacje prawnie chronione do momentu rozpoczęcia diagnozy.

Materiał ćwiczeniowy chroniony jest prawem autorskim. Materiału nie należy powielać ani udostępniać w żadnej innej formie (w tym umieszczać na stronach internetowych szkoły) poza wykorzystaniem jako ćwiczeniowego/diagnostycznego w szkole.

WPISUJE ZDAJĄCY

KOD **PESEL**

OKRĘGOWA KOMISJA EGZAMINACYJNA W POZNANIU

STYCZEŃ 2013

MATERIAŁ ĆWICZENIOWY Z MATEMATYKI

POZIOM ROZSZERZONY

Czas pracy: 180 minut

Instrukcja dla zdającego

1. Sprawdź, czy arkusz zawiera 16 stron (zadania 1. – 11.). Ewentualny brak zgłoś przewodniczącemu zespołu nadzorującego.
2. Rozwiązania zadań i odpowiedzi zamieść w miejscu na to przeznaczonym.
3. Pamiętaj, że pominięcie argumentacji lub istotnych obliczeń w rozwiązaniu zadania może spowodować, że za to rozwiązanie nie będziesz mógł dostać pełnej liczby punktów.
4. Pisz czytelnie i używaj tylko długopisu lub pióra z czarnym tuszem lub atramentem.
5. Nie używaj korektora, a błędne zapisy przekreśl.
6. Pamiętaj, że zapisy w brudnopisie nie podlegają ocenie.
7. Możesz korzystać z zestawu wzorów matematycznych, cyrkla i linijki oraz kalkulatora.

Życzymy powodzenia.

Liczba punktów do uzyskania: 50

Zadanie 1. (*4 pkt*)

Wyznacz resztę z dzielenia wielomianu $W(x) = x^{2013} - 2x^{2012} + 2x^{2011} - 1$ przez wielomian $G(x) = x^3 - x$.

Odpowiedź: …….. .

Zadanie 2. (*4 pkt*)

Rozwiąż równanie $\| x-1| - |3-x \| = 2$.

Odpowiedź: …….. .

Zadanie 3. (*6 pkt*)

Oblicz współrzędne środka S i skalę k jednokładności, w której obrazem odcinka PR jest odcinek P_1R_1 i wiadomo, że $P=(-2,1)$, $R_1=(3,1)$, $\overrightarrow{SP_1}=[3,9]$ i $\overrightarrow{SR}=[2,1]$.

Odpowiedź: …….. .

Zadanie 4. (*4 pkt*)

Długość boku rombu $ABCD$ jest średnią geometryczną jego przekątnych. Oblicz miarę kąta ostrego tego rombu.

Odpowiedź: …….. .

Zadanie 5. (*4 pkt*)

Udowodnij, że dla każdej liczby naturalnej n większej od 1 prawdziwa jest nierówność $\binom{2n}{2} > 2 \cdot \binom{n}{1}$.

Zadanie 6. *(5 pkt)*

Rozwiąż równanie $\log_{\sin x} \cos x + \log_{\cos x} \sin x = 2$.

Odpowiedź: …….. .

Zadanie 7. (*4 pkt*)

Wykaż, że pole trójkąta ABC jest równe $P = 2R^2 \cdot \sin\alpha \cdot \sin\beta \cdot \sin\gamma$, gdzie R jest promieniem okręgu opisanego na tym trójkącie, a α, β i γ są miarami kątów wewnętrznych tego trójkąta.

Zadanie 8. (*5 pkt*)

W ciągu arytmetycznym (a_n), dla $n \geq 1$, dane są $a_1 = -4$ oraz różnica $r = 4$. Wyznacz największe *n* takie, że $a_1 + a_2 + ... + a_n < 2013$.

Odpowiedź: …….. .

Zadanie 9. (*4 pkt*)

Naszkicuj wykres i wyznacz zbiór wartości funkcji określonej wzorem $f(x) = -2x - \frac{|3x-6|}{x-2}$.

Odpowiedź: …….. .

Zadanie 10. (*5 pkt*)

Długości wszystkich krawędzi ostrosłupa czworokątnego prawidłowego są równe a. Przez wierzchołek ostrosłupa i środki dwóch sąsiednich krawędzi podstawy poprowadzono płaszczyznę. Wyznacz sinus kąta nachylenia wyznaczonego przekroju do podstawy ostrosłupa.

Odpowiedź: …….. .

Zadanie 11. (*5 pkt*)

Do koszyka włożono 12 jabłek, w tym dwa jabłka *lobo*. Po kilku dniach przechowywania z koszyka usunięto dwa popsute jabłka. Następnie losowo wybrano jedno jabłko. Oblicz prawdopodobieństwo, że wybrano jabłko *lobo*. Wynik podaj w postaci ułamka nieskracalnego.

Odpowiedź: …….. .

BRUDNOPIS

BRUDNOPIS